Colegio Valentín Letelier
Psicopedagoga: Yicela Sepúlveda

Guía de Refuerzo

Nombre: _____ Curso: ____° básico
Fecha: 23 de marzo Duración: 40 minutos

Objetivo: Reforzar el pensamiento lógico matemático.

Instrucciones:

- ✓ Realiza las actividades en conjunto con tus padres.
- ✓ Piensa muy bien antes de realizar tus actividades
- ✓ Toma tiempos de descanso cuando te sientas fatigado.

I- Observa las siguientes secuencias y completa según corresponda en cada caso.

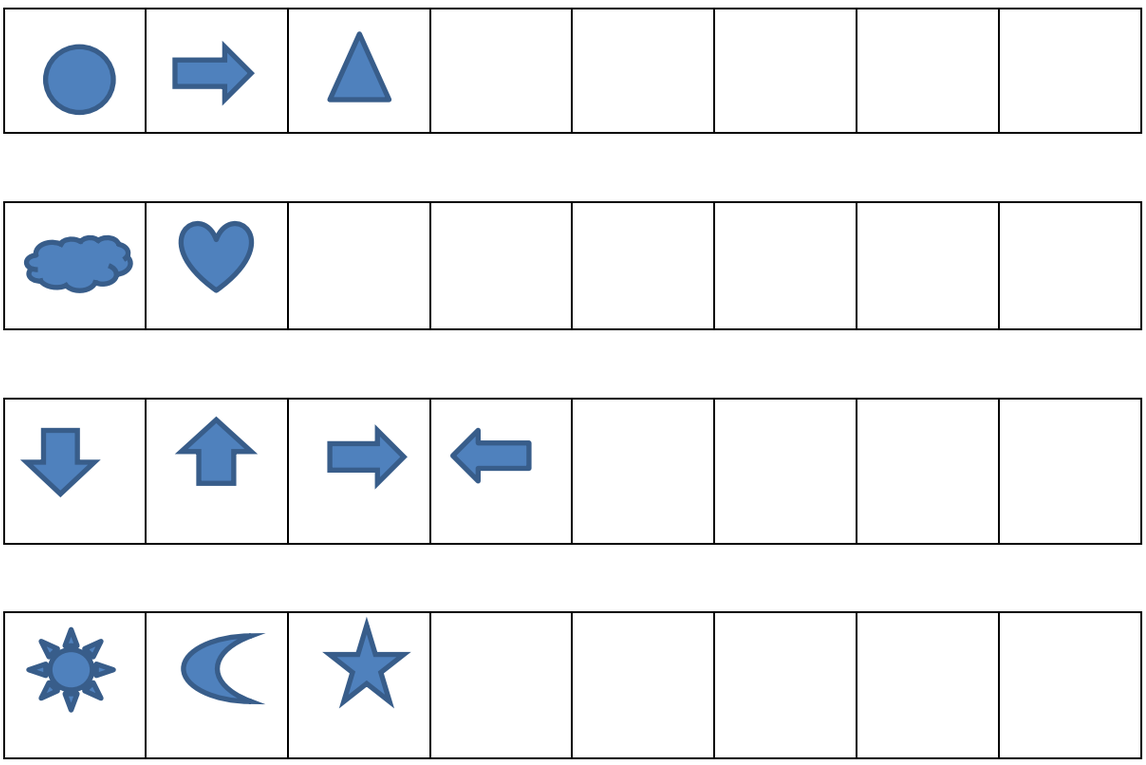

II- Crea tus propios patrones

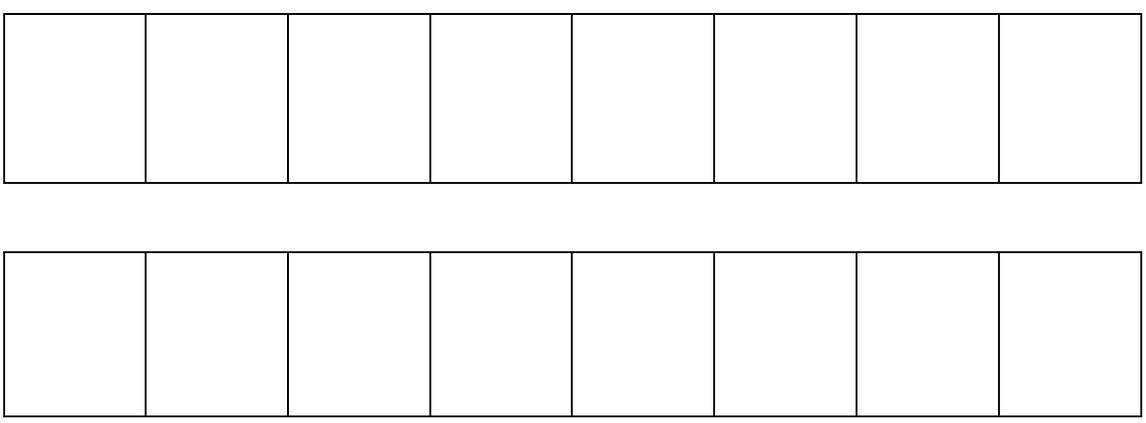

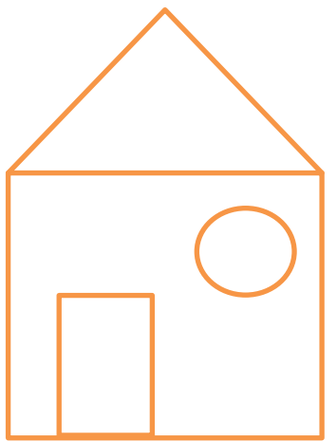

III- ¡Vamos a crear!, observa el ejemplo, luego tu crea tus propios diseños, para ello debes utilizar las figuras geométricas.

EJEMPLO:

IV- Representa en cantidades los siguientes números.

9	
17	
20	
11	
1	
7	

V- Escribe con palabras los siguientes números.

- 12 _____
- 9 _____
- 10 _____
- 30 _____
- 2 _____
- 5 _____
- 45 _____
- 13 _____